PROVA TEORICA PROPEDEUTICI

1)

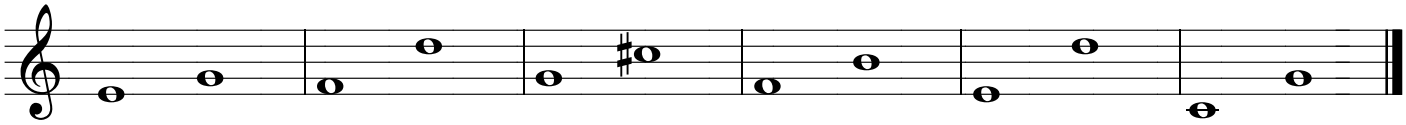

classifica i seguenti intervalli

2)

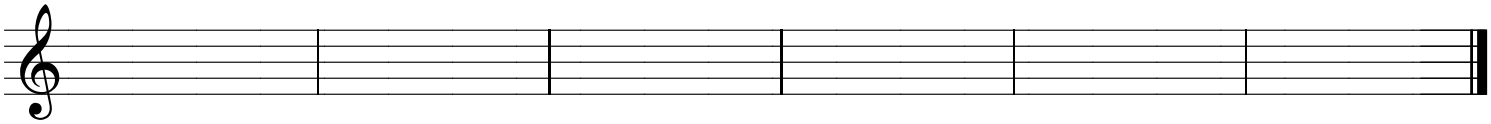

scrivi i rivolti degli intervalli dell'esercizio precedente e classificali

3) scrivi le seguenti scale con le alterazioni accanto alle note

Do minore naturale

re minore armonica

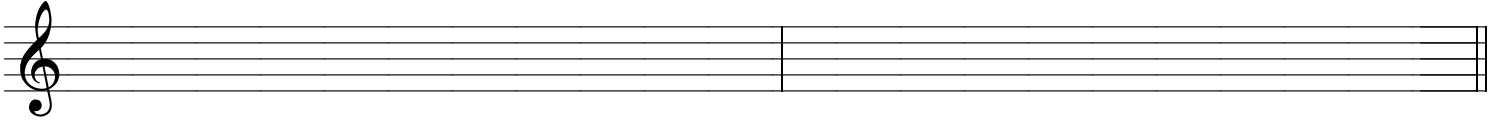

si minore melodica

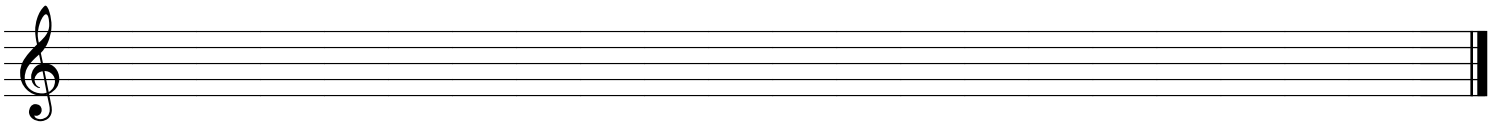

4) scrivi la sensibile di:

Fa Magg

do min

5)

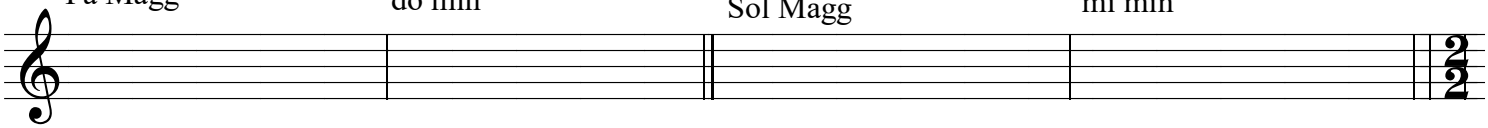

scrivi la dominante di:

Sol Magg

mi min

6)

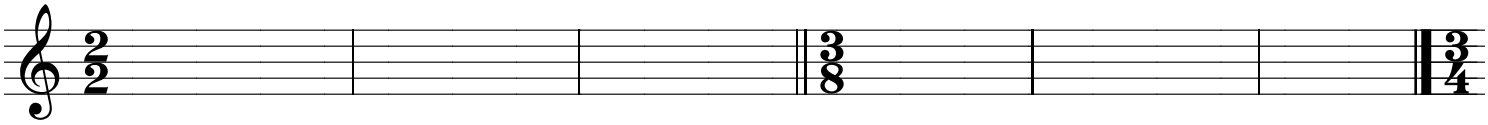

scrivi tre battute in tempo di:

7)

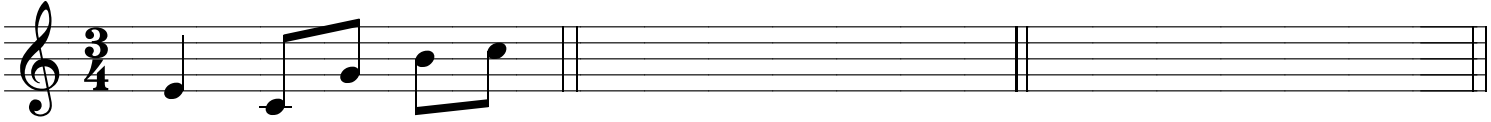

trascrivi le seguenti note in chiave di:

tenore

contralto

8)

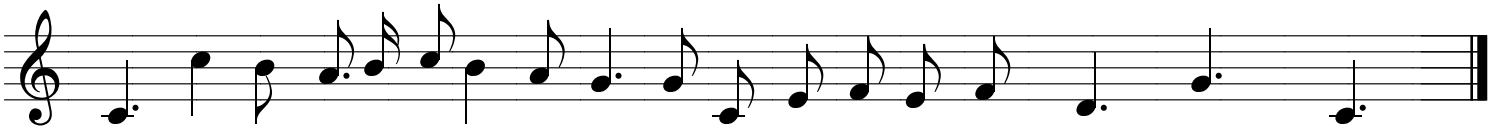

indica la frazione di tempo e inserisci le stanghette di battuta